١ - ٣ مهارة حل المسألة

أ/ فاطمة جبران

جدول التعلم

ماذا تعرف ؟	ماذا تريد ان تعرف	ماذا تعلمت

مجموعة رفعة الرياضيات
تطوير - إنتاج - توثيق

أ/ فاطمة جبران

١ – ٣ مَهارةُ حَلِّ المَسْأَلَةِ

فِكْرَةُ الدَّرْسِ : أستعملُ الخُطواتِ الأربعِ لأحلَّ المسائلَ.

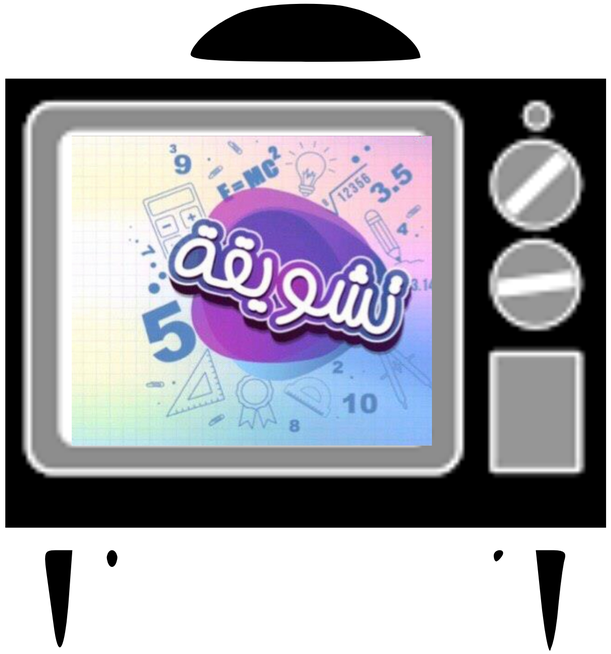

أ/ فاطمة جبران

صفحة الكتاب ٢٢

١ – ٣ مهارةُ حلِّ المسألةِ

فِكْرَةُ الدَّرْسِ : أستعمِلُ الخُطواتِ الأربعِ لأحلَّ المسائلَ.

قامَت رغدُ وصديقاتُها الخمسُ بزيارةِ مدينةِ الألعابِ التَّرفيهيَّةِ. فإذَا كانَ ثمنُ تذكرةِ الدُّخولِ ٨ ريالات، فمَا إجماليُّ ثمنِ تذاكرِ دُخولِهنَّ جميعًا إلى مدينةِ الألعابِ؟

أ/ فاطمة جبران

صفحة الكتاب ٢٢

١ – ٣ مَهارةُ حَلِّ المَسْأَلَةِ

فِكْرَةُ الدَّرْسِ : أستعمِلُ الخُطواتِ الأربعِ لأحلَّ المسائلَ.

اِفْهَمْ

مَا معطياتُ المسألةِ؟

- عددُ اللاتي يُرِدْنَ الذَّهابَ إلى مدينةِ الألعابِ ستٌّ.
- ثمنُ تذكرةِ الدُّخولِ لكلِّ واحدةٍ هوَ ٨ ريالات.

مَا المطلوبُ؟

- إجماليُّ ثمنِ تذاكرِ الدُّخولِ للصديقاتِ السِّتِّ.

خَطِّطْ

لإيجادِ إجماليِّ ثمنِ التَّذاكرِ نستعملُ الجَمعَ.

نحتاجُ إلى ٦ تذاكرَ، ثمنُ الواحدةِ ٨ ريالات.

إذنْ نجمعُ ٨ ستَّ مرَّاتٍ.

أ/ فاطمة جبران

صفحة الكتاب ٢٢

١ – ٣ مهارةُ حلِّ المسألةِ

فِكْرَةُ الدَّرْسِ : أستعمِلُ الخُطواتِ الأربعِ لأحلَّ المسائلَ.

حُلَّ

٨ + ٨ + ٨ + ٨ + ٨ + ٨ = ٤٨ ريالًا.

أَوْ ٦ × ٨ = ٤٨ ريالًا.

إذنْ إجمالِيّ تَكْلِفَةِ الدُّخولِ إلى مدينةِ الألعابِ هوَ ٤٨ ريالًا.

تَحَقَّقْ

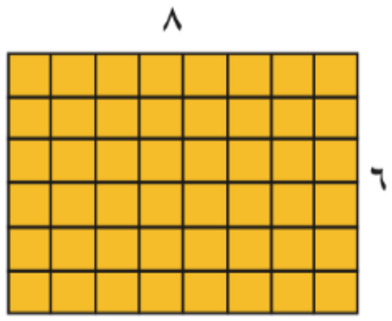

إحدَى طُرقِ التأكُّدِ مِن صِحَّةِ الإجابةِ هِيَ استعمالُ الرَّسمِ.

٦ × ٨ = ٤٨ مُربَّعًا، إذنِ الإجابةُ صحيحةٌ.

مجموعة رفعة الرياضيات
تطوير - إنتاج - تأليف
أ/ فاطمة جبران
وزارة

صفحة الكتاب ٢٣

١ – ٣ مَهارةُ حَلِّ المَسْأَلَةِ

فِكْرَةُ الدَّرْسِ : أستعمِلُ الخُطواتِ الأربعِ لأحلَّ المسائلَ.

ضع خطاً تحت المعطى ودائرة حول المطلوب

اِستعمل الخُطواتِ الأربعَ لحَلِّ المسائل الآتيةِ:

٦ **القِيَاسُ :** تَسْتغرِقُ مريمُ ٥ دقائقَ لِتغليفِ هديَّةٍ. كمْ دقيقةً تستغرقُها لِتغليفِ ١٠ هَدايا ؟

أ/ فاطمة جبران

مجموعة رفعة الرياضيات
تطوير - إنتاج - توثيق

صفحة الكتاب ٢٣

خطط

.....

حل

.....

.....

.....

تحقق

.....

أ/ فاطمة جبران

صفحة الكتاب ٢٣

١ – ٣ مهارةُ حلِّ المسألةِ

فِكْرَةُ الدَّرْسِ : أستعمِلُ الخُطواتِ الأربعِ لأحلَّ المسائلَ.

ضع خطاً تحت المعطى ودائرة حول المطلوب

اِستعملِ الخُطواتِ الأربعَ لحَلِّ المسائلِ الآتيةِ:

٧ وفَّر أحمد ٥ ريالاتٍ في الأسبوعِ الأولِ، و ١٠ ريالاتٍ في الأسبوعِ الثاني، و١٥ ريالًا في الأسبوعِ الثالث، فإذا استمر في التوفيرِ بهذا النمطِ مدةَ ٦ أسابيعٍ، فمَا مقدار ما يوفره في نهاية المدة؟

أ/ فاطمة جبران

مجموعة رفعة الرياضيات
تطوير - إنتاج - توثيق

صفحة الكتاب ٢٣

خطط

.....

حل

.....

.....

.....

تحقق

.....

أ/ فاطمة جبران

ماذا تعلمت ؟

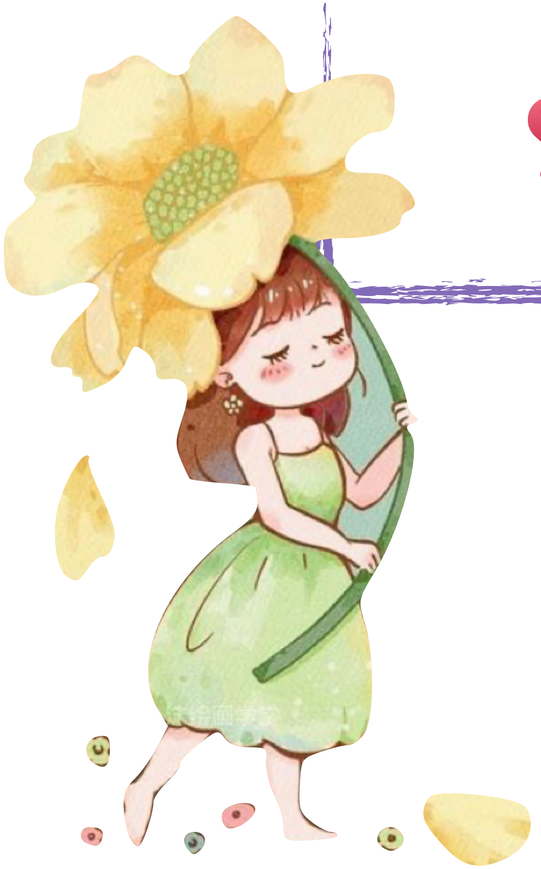

أ/ فاطمة جبران

استراتيجية تقييم الذات

قيم نفسك بالنسبة لفهمك للدرس

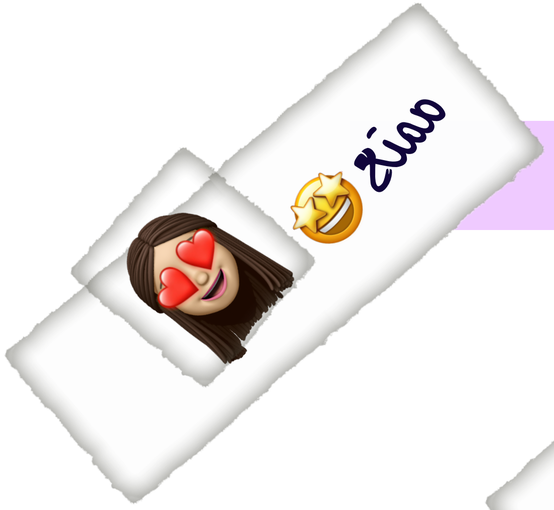

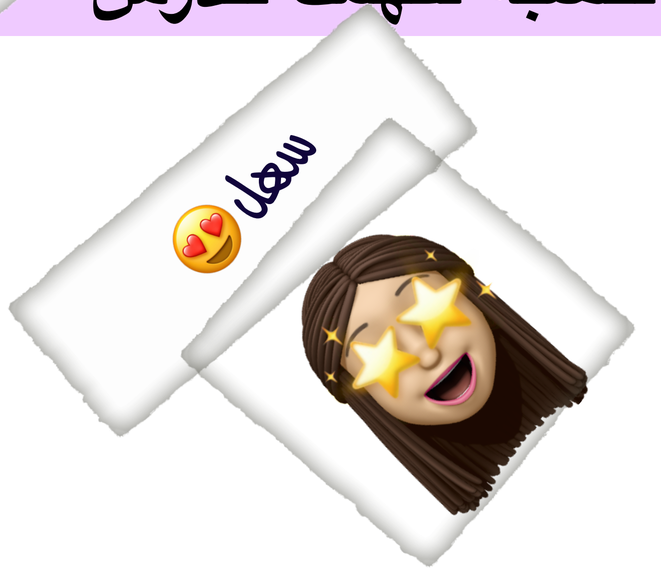

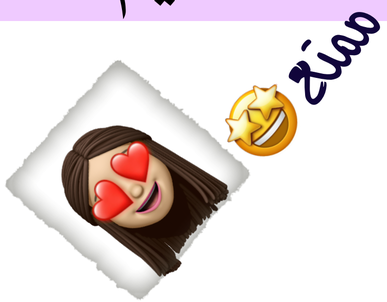

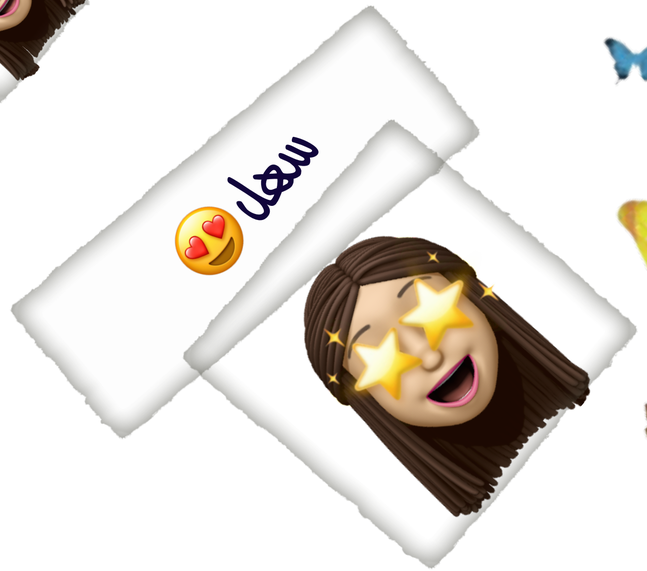

أ/ فاطمة جبران

المتميزات في الدرس

أ/ فاطمة جبران

مجموعة رفعة الرياضيات
تطوير - إنتاج - توثيق

الواجب المنزلي

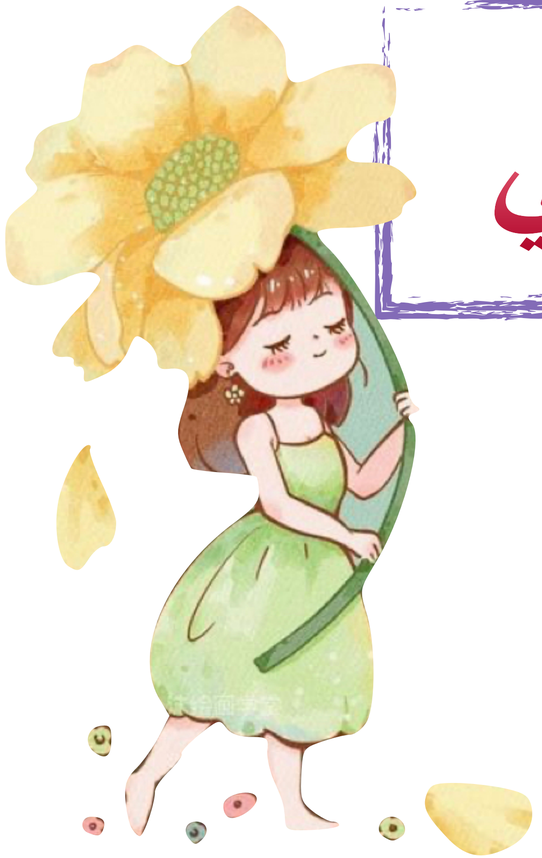

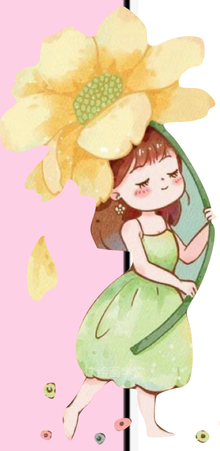

أ/ فاطمة جبران